Konzervatoř a střední škola Jana Deyla

Test VHN

Jméno.....

Obor.....

1.

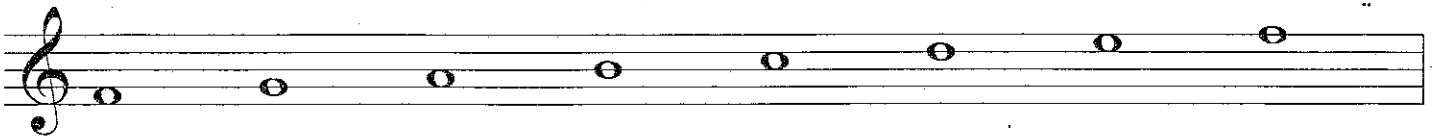

Doplňte posuvky tak, aby následující řada tónů odpovídala f-moll harmonické:

2.

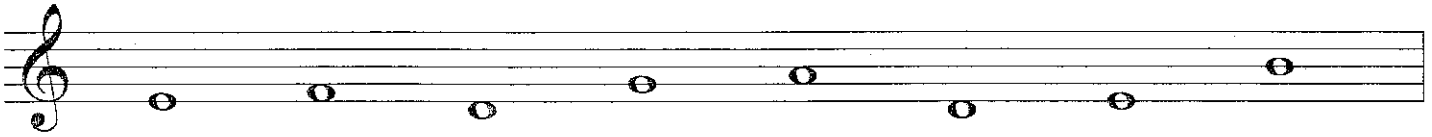

Doplňte vzestupně uvedené intervaly:

č. 4 m. 7 v. 6 m. 6 v. 7 m. 2 v. 2 č. 5

3.

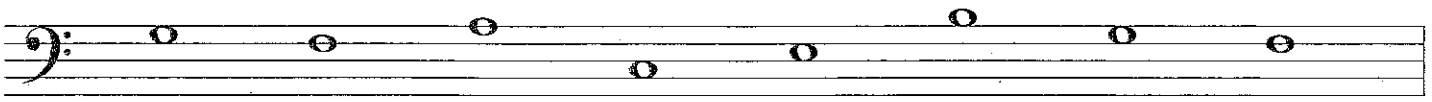

Doplňte sestupně uvedené intervaly:

č. 5 v. 6 v. 7 v. 3 m. 3 m. 2 v. 2 m. 7

4.

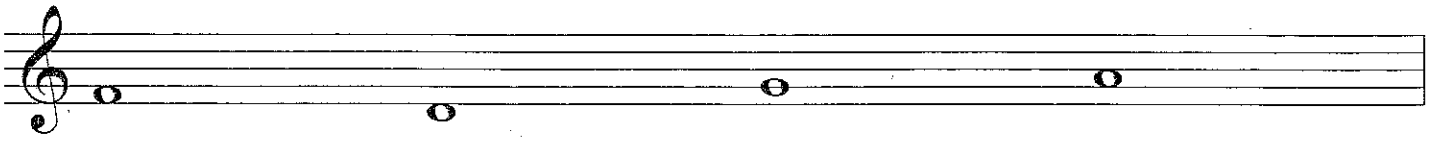

Doplňte uvedené akordy či jejich obraty:

zvětšený kvintakord | zmenšený kvintakord | durový sextakord | mollový kvartsextakord

5.

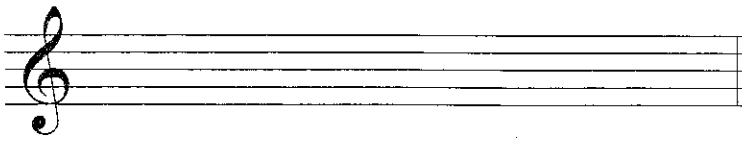

Zapište dominantní septakord z A-dur:

6.

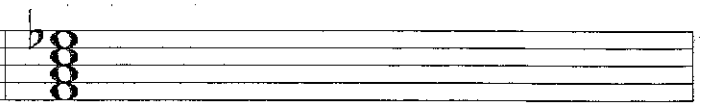

Ze které tóniny je tento dominantní septakord?

7.

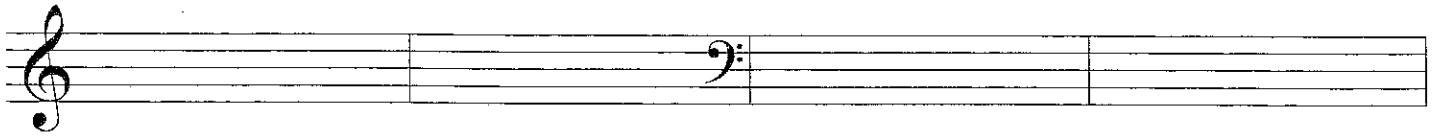

Zapište předznamenání uvedené tóniny:

Es - dur | fis - moll | H - dur | b - moll

Zapište hranou melodii (např. lidová Stála basa u primasa)

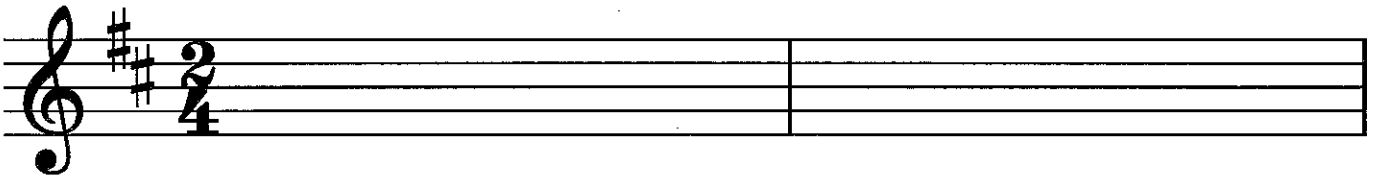

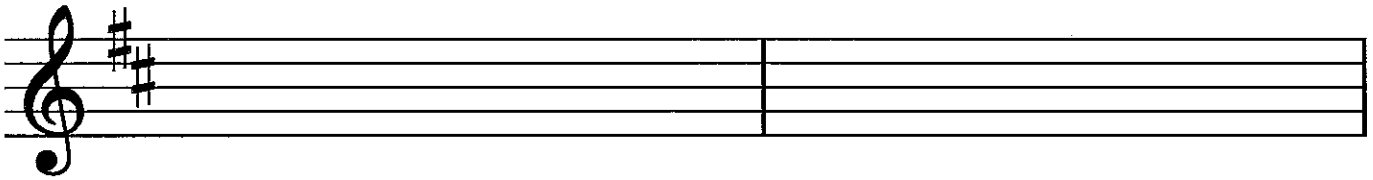

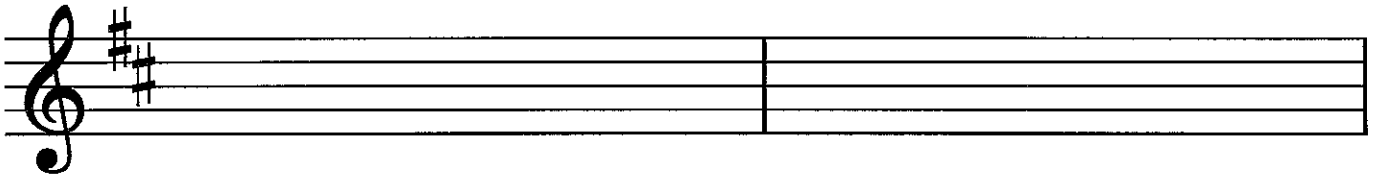

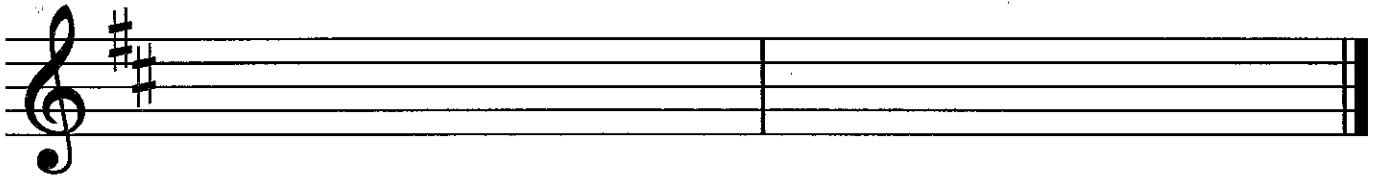

Zapište akordy

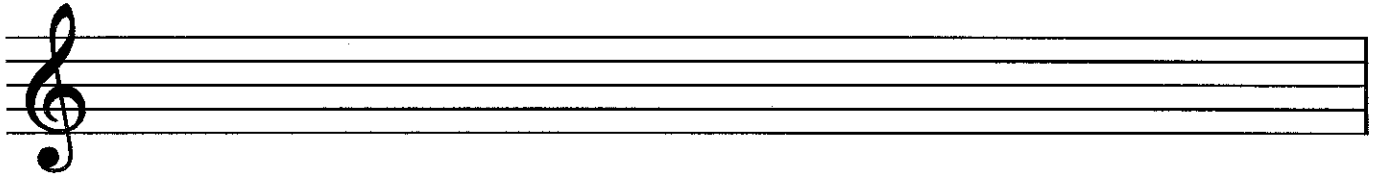

subdominantní sextakord

B dur

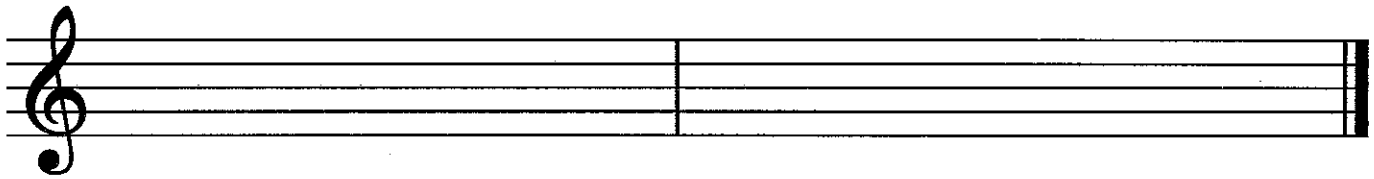

dominantní kvartsextakord

A dur

subdominantní kvartsextakord

g moll